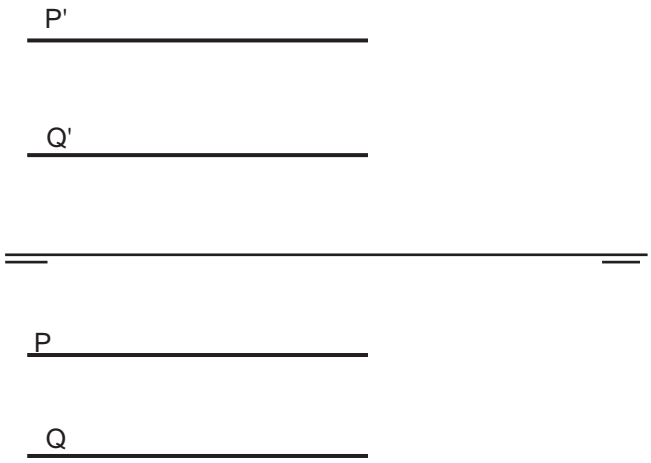

Hallar las proyecciones de R, recta de interseccion de los planos P paralelo a LT y Q (plano que contiene a LT).

Hallar las proyecciones de R, recta de interseccion de los planos P paralelo a LT y Q (plano que contiene a LT).

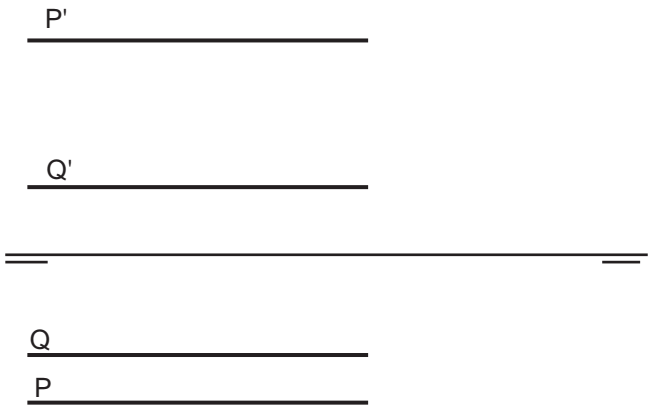

Determinar la recta R de intersección del plano P con el plano Q.

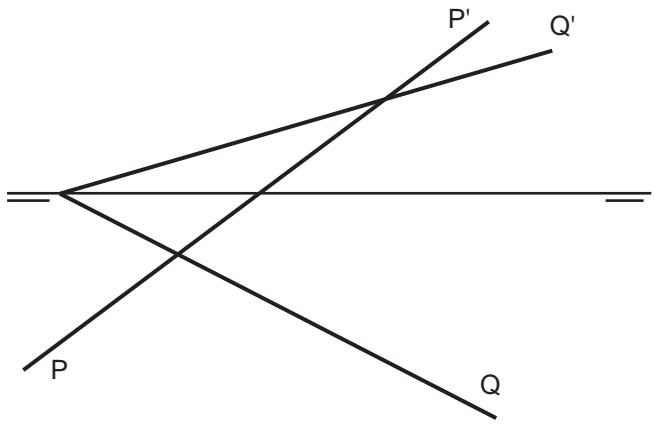

Determinar la recta R de intersección del plano P con el plano Q.

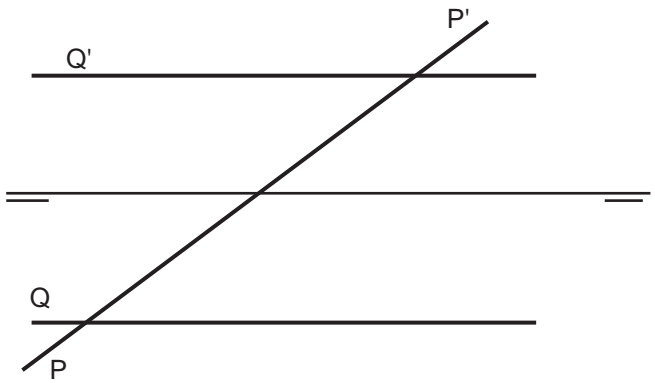

Determinar la recta R de intersección del plano P con el plano Q.

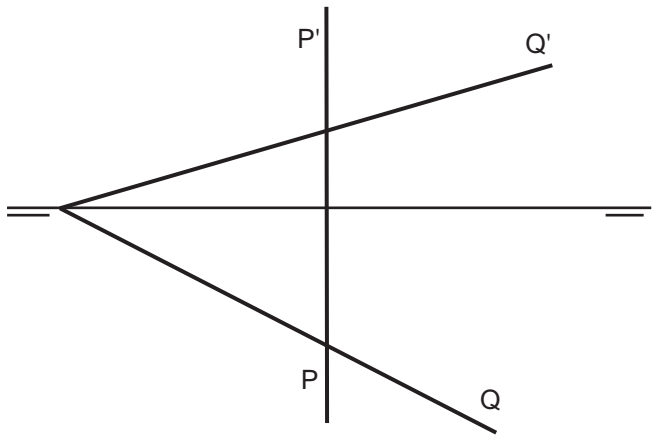

No te olvides que para representar una recta de perfil necestitas determinar al menos dos puntos pertenecientes a ella

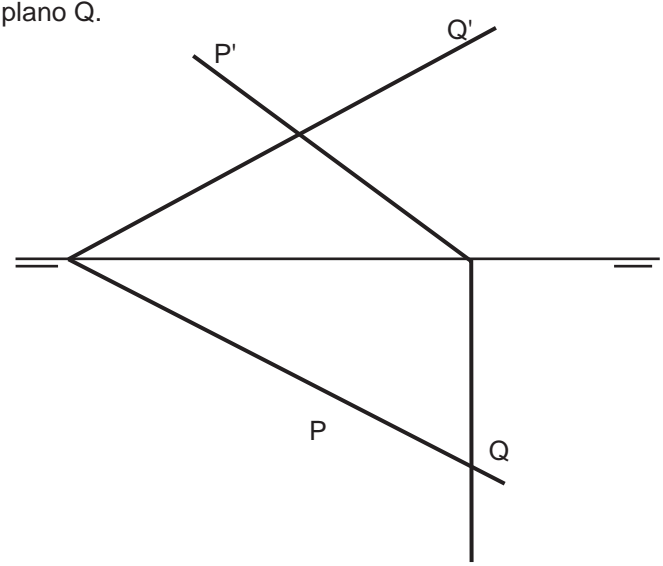

Determinar la recta R de intersección del plano P con el plano Q.

Grupo	Apellido Apellido, Nombre	Fecha

laslaminas.es

Título de la lámina

SDO:INTERSECCIÓN DE PLANOS 2